Activité 2 :

Quelle est l'unité de base (forme géométrique) la plus solide pour construire une tour?

_____

Pourquoi?

_____

_____

_____

Dessine tes essais et inscris tes observations.

Essai #1

Notes

_____

_____

_____

_____

_____

_____

_____

Essai #2

Notes

_____

_____

_____

_____

_____

_____

_____

Essai #3

Notes

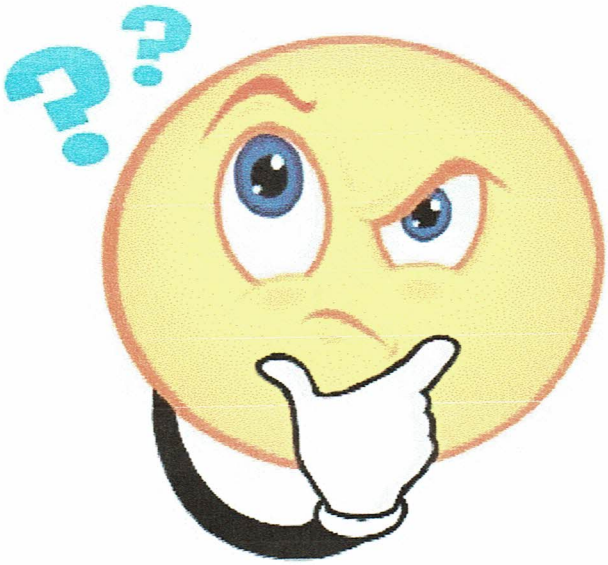

Essai #4

Notes